# Dyrenes udbredelse

SKOLETJENESTEN ZOOLOGISK MUSEUM

Der lever dyr på alle dele af jordkloden. Nogle dyrearter findes kun i et begrænset område, mens andre spreder sig over store områder - de kan endda findes i flere verdensdele.

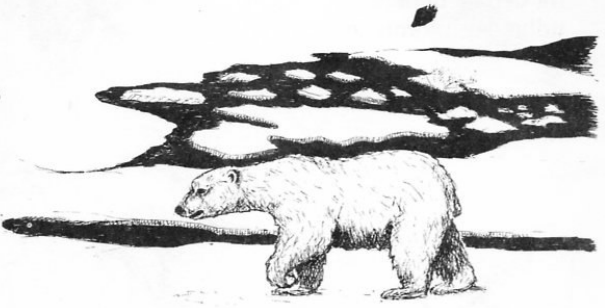

Man siger, at dyr, som kun lever i et begrænset område, har et lille udbredelses-område.

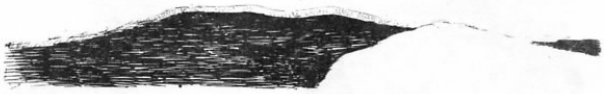

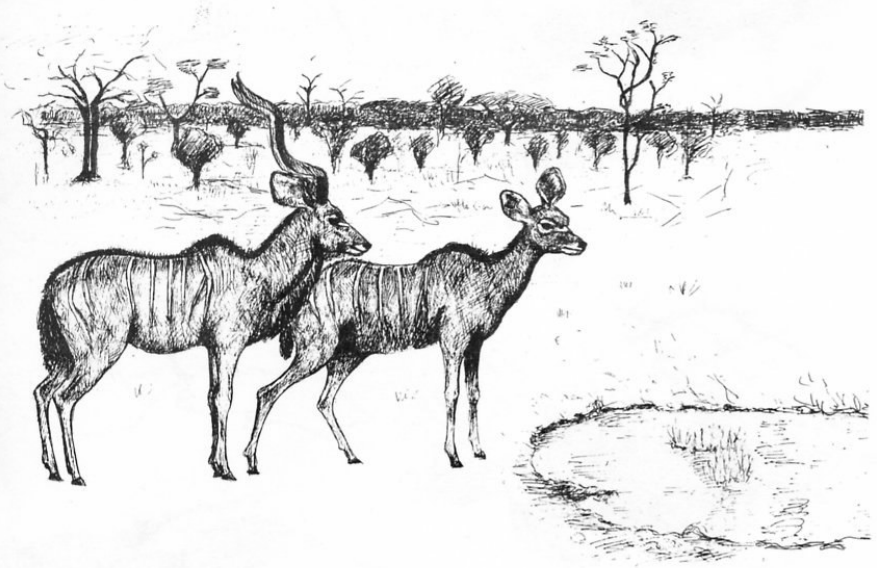

© SKOLETJENESTEN ZOOLOGISK MUSEUM KØBENHAVN

Udarbejdet af Ole Wohlgemuth. Tegninger: Inge Lise Scheuer. Sats og montage: Eva Bonde. Redaktion (ansvarsh.): Leif Schack-Nielsen.

Alle disse dyr har et lille udbredelses-område.

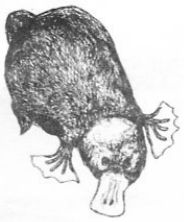

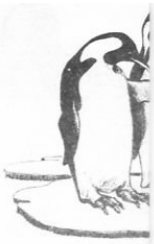

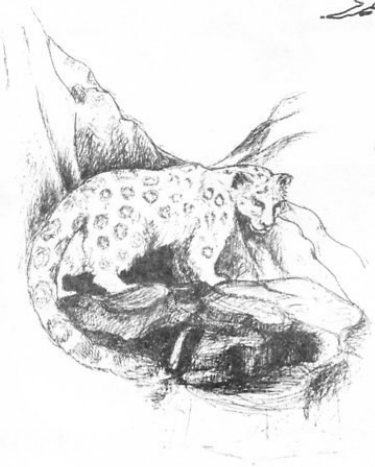

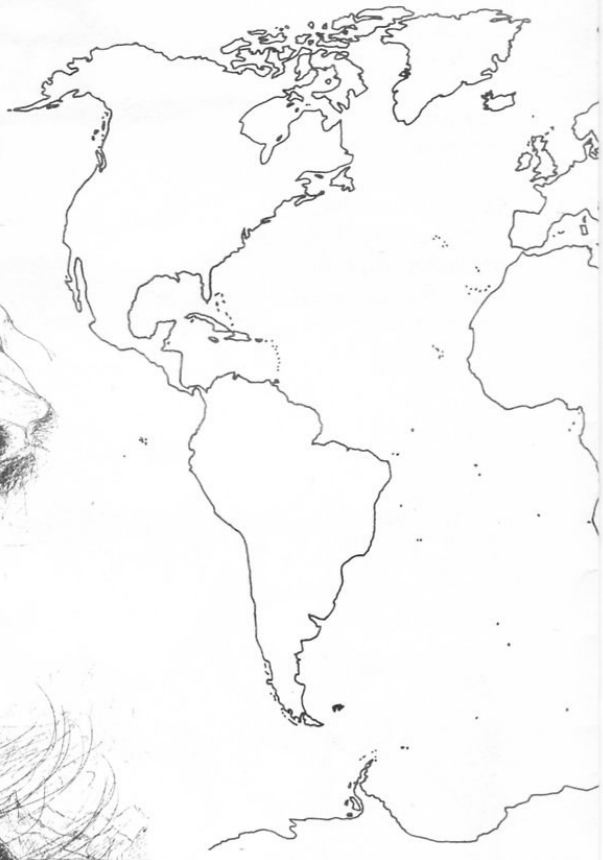

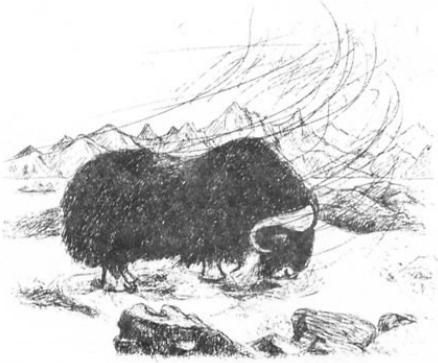

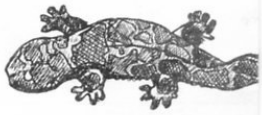

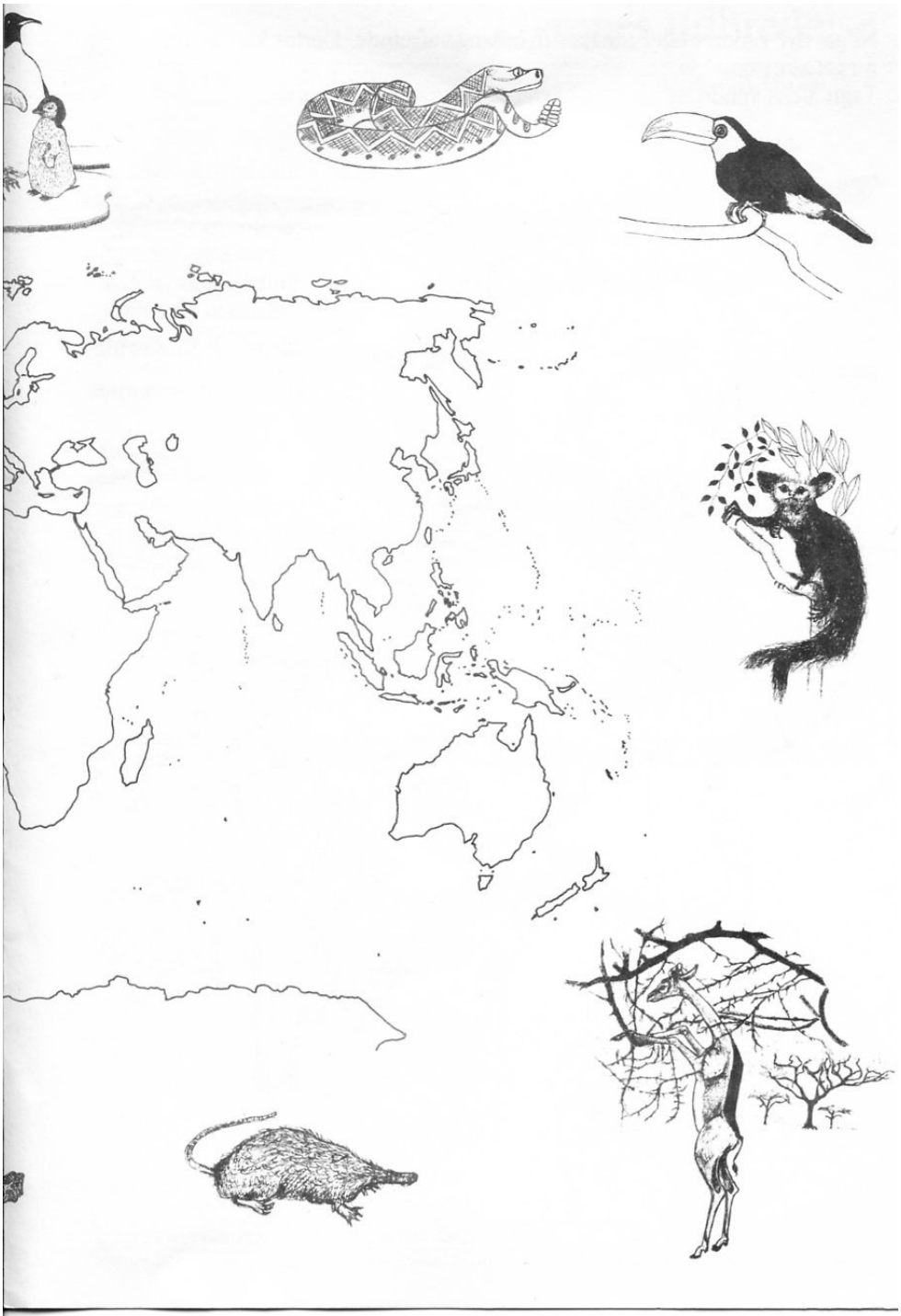

Find dyrene og tegn streger fra dyrene til deres udbredelses-område.

Nogle dyr vandrer eller trækker over lange afstande. Derfor kan de findes i et meget stort område.

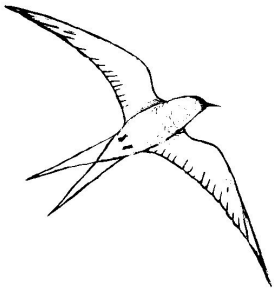

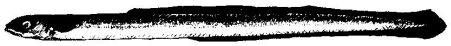

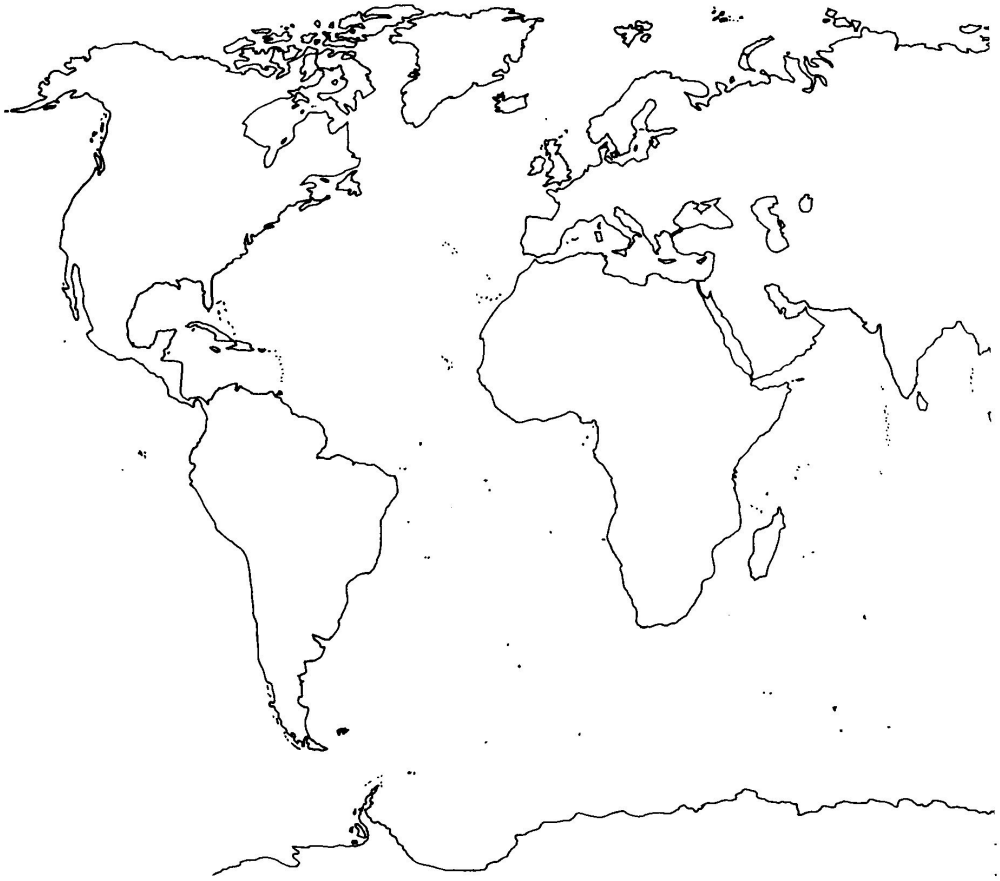

Tegn ålens vandrings-rute og havternens træk-rute på kortet.

- - - - - - - - Ålens vandrings-rute

_____ Havternens træk-rute